LIBRIS We know books

REPETARE

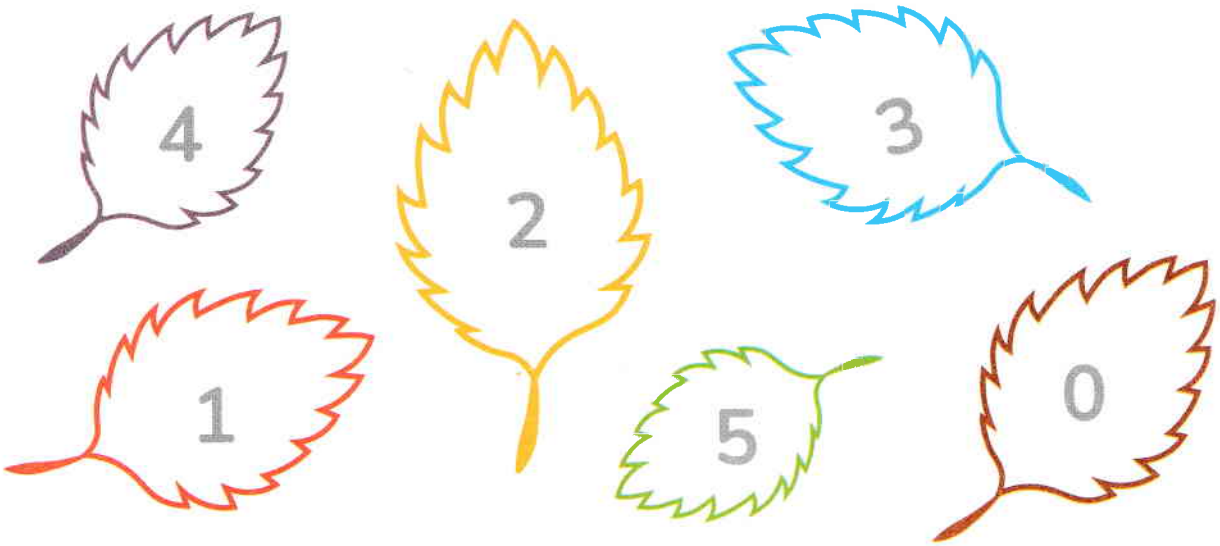

★ Colorează frunzele. Spune ce cifră este scrisă pe fiecare frunză.

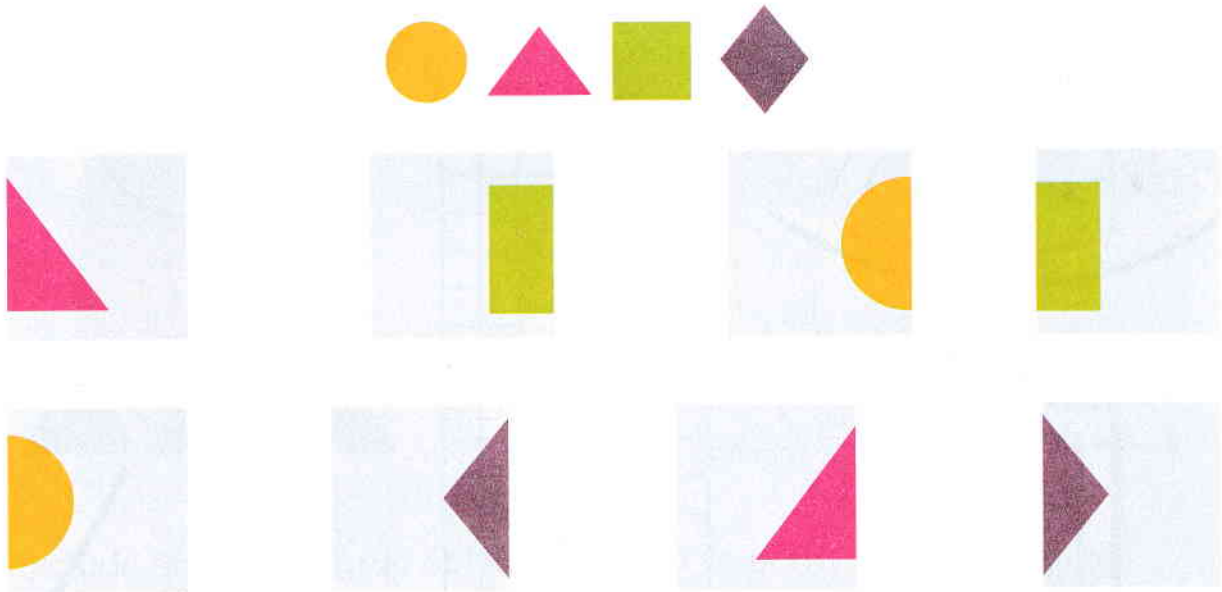

★ Unește piesele câte două, astfel încât să obții următoarele figuri:

★ Probă orală: câți lupi a întâlnit Scufița Roșie?
★ Câți galbeni erau în punga cocoșului?
★ Câți urși erau în povestea copilei cu bucle de aur?
★ Câți iezi avea capra din povestea lui Ion Creangă?
★ Câte personaje a întâlnit Gogoașa în poveste?
★ Câte personaje au scos ridichea uriașă?

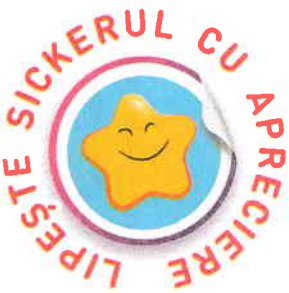

★ Câți pitici locuiau în căsuța din pădure?

LIBRIS We know books

FIGURI GEOMETRICE

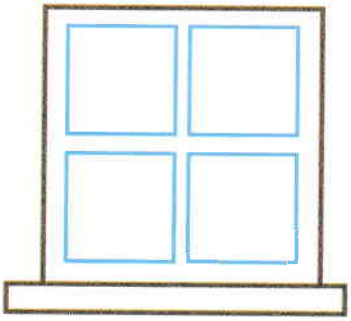

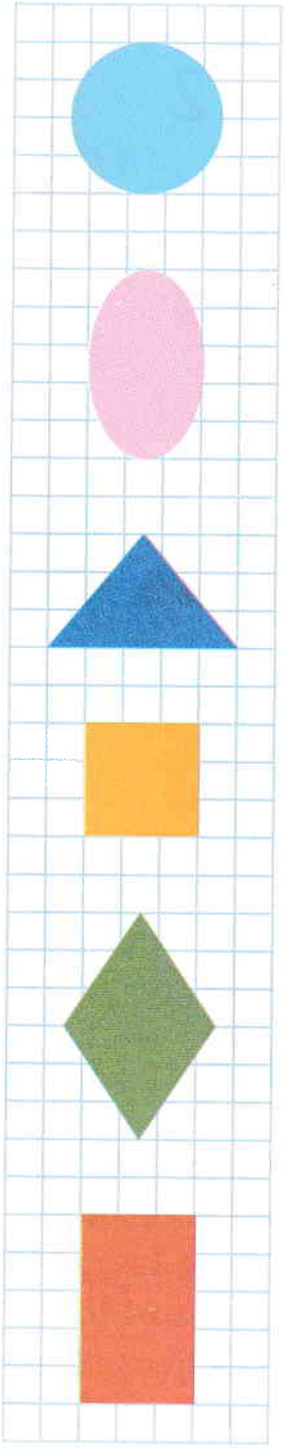

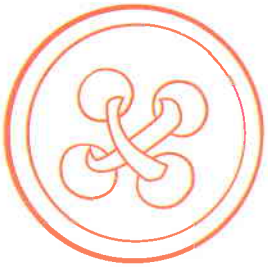

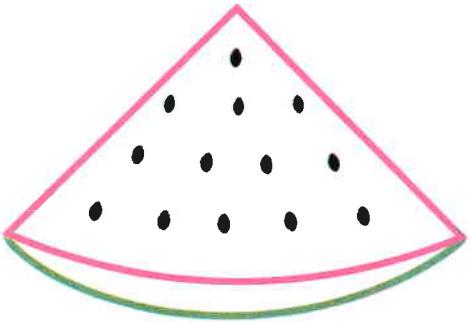

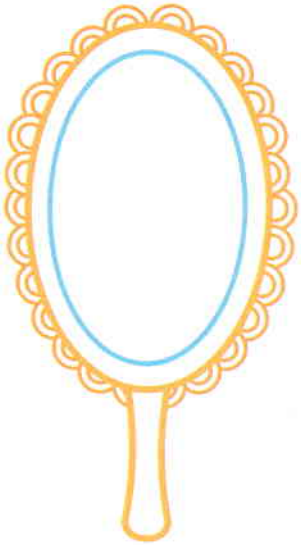

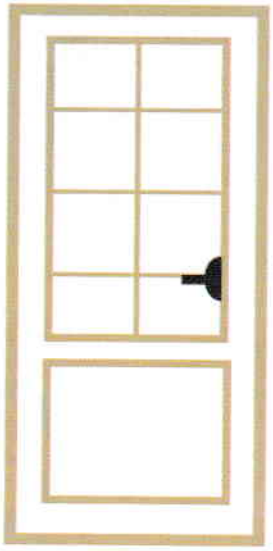

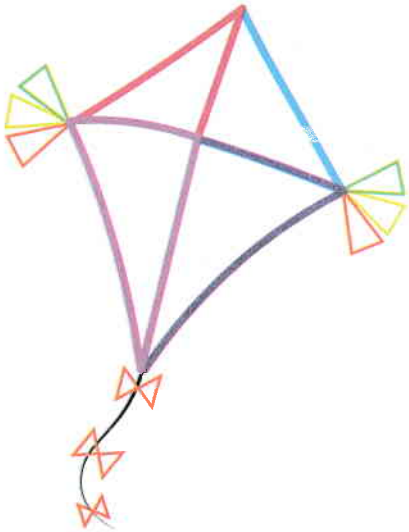

- Unește figura geometrică cu obiectul care are formă asemănătoare.
- Spune cum se numește fiecare figură geometrică.
- Colorează.

LIBRIS We know books

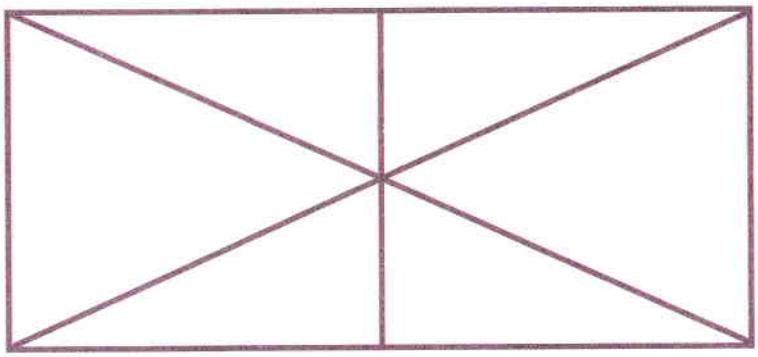

★ Numără câte triunghiuri și câte dreptunghiuri sunt în figura de mai jos.

☐ triunghiuri

☐ dreptunghiuri

★ Colorează doar figurile geometrice din care este alcătuită ciuperca.

★ Taie-le cu o linie pe cele care sunt de prisos.

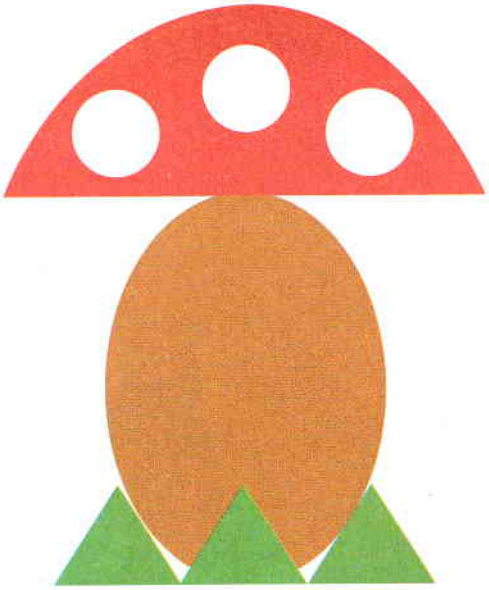

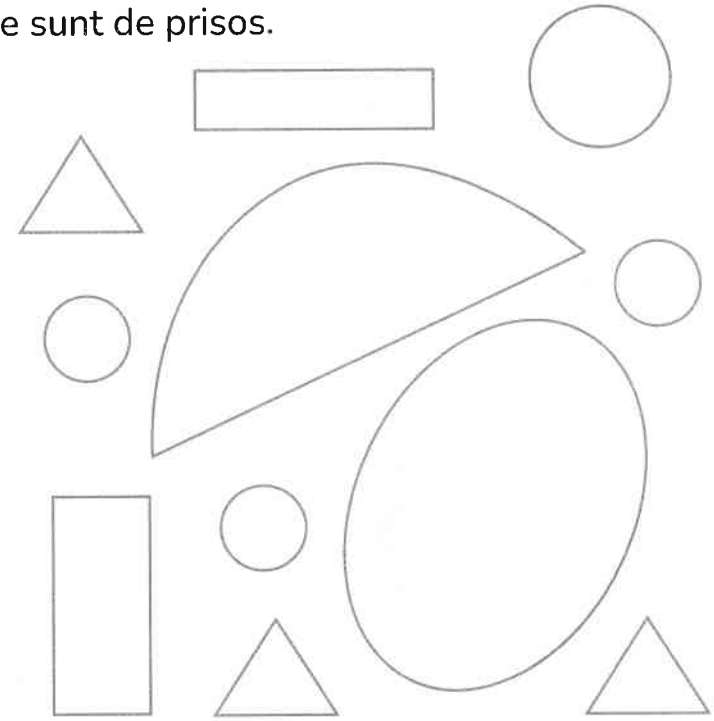

★ Exclude din fiecare grup obiectul care nu se potrivește cu celelalte.

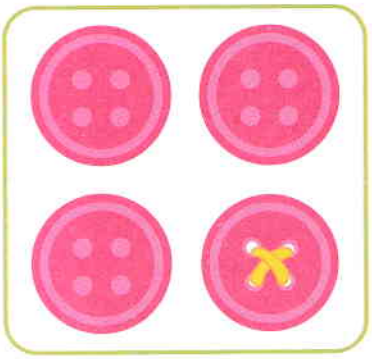

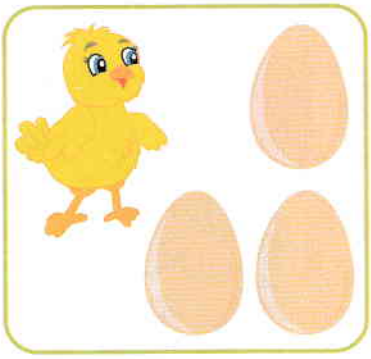

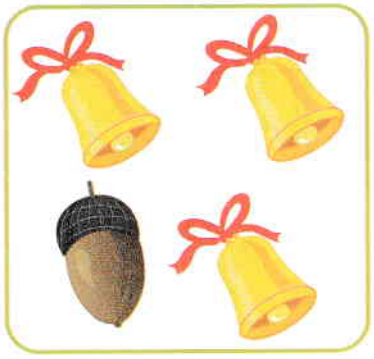